Pobrano z arkusze24.pl

CENTRALNA KOMISJA EGZAMINACYJNA

Arkusz zawiera informacje prawnie chronione do momentu rozpoczęcia egzaminu

Nazwa kwalifikacji: **Wytwarzanie, konserwacja i renowacja rękodzielniczych wyrobów włókienniczych**
Oznaczenie kwalifikacji: **AU.18**
Wersja arkusza: **X**
Czas trwania egzaminu: **60 minut**

AU.18-X-19.06

EGZAMIN POTWIERDZAJĄCY KWALIFIKACJE W ZAWODZIE

Rok 2019
CZĘŚĆ PISEMNA

PODSTAWA PROGRAMOWA 2017

Instrukcja dla zdającego

1. Sprawdź, czy arkusz egzaminacyjny zawiera 9 stron. Ewentualny brak stron lub inne usterki zgłoś przewodniczącemu zespołu nadzorującego.
2. Do arkusza dołączona jest KARTA ODPOWIEDZI, na której w oznaczonych miejscach:
   - wpisz oznaczenie kwalifikacji,
   - zamaluj kratkę z oznaczeniem wersji arkusza,
   - wpisz swój numer PESEL*,
   - wpisz swoją datę urodzenia,
   - przyklej naklejkę ze swoim numerem PESEL.
3. Arkusz egzaminacyjny zawiera test składający się z 40 zadań.
4. Za każde poprawnie rozwiązane zadanie możesz uzyskać 1 punkt.
5. Aby zdać część pisemną egzaminu musisz uzyskać co najmniej 20 punktów.
6. Czytaj uważnie wszystkie zadania.
7. Rozwiązania zaznaczaj na KARCIE ODPOWIEDZI długopisem lub piórem z czarnym tuszem/atramentem.
8.

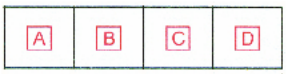

Do każdego zadania podane są cztery możliwe odpowiedzi: A, B, C, D. Odpowiada im następujący układ kratek w KARCIE ODPOWIEDZI:

9. Tylko jedna odpowiedź jest poprawna.
10.

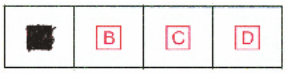

Wybierz właściwą odpowiedź i zamaluj kratkę z odpowiadającą jej literą – np., gdy wybrałeś odpowiedź „A”:

11.

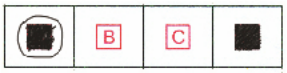

Staraj się wyraźnie zaznaczać odpowiedzi. Jeżeli się pomylisz i błędnie zaznaczysz odpowiedź, otocz ją kółkiem i zaznacz odpowiedź, którą uważasz za poprawną, np.

12. Po rozwiązaniu testu sprawdź, czy zaznaczyłeś wszystkie odpowiedzi na KARCIE ODPOWIEDZI i wprowadziłeś wszystkie dane, o których mowa w punkcie 2 tej instrukcji.

Pamiętaj, że oddajesz przewodniczącemu zespołu nadzorującego tylko KARTĘ ODPOWIEDZI.

Powodzenia!

** w przypadku braku numeru PESEL – seria i numer paszportu lub innego dokumentu potwierdzającego tożsamość*

Układ graficzny

Pobrano z arkusze24.pl

Zadanie 1.

Która przędza jest produkowana z włókna otrzymywanego z liści palmy iglastej?

A. Lniana.
B. Rafiowa.
C. Konopna.
D. Bawełniana.

Zadanie 2.

Przędza produkowana z odpadów jedwabnych to

A. greża.
B. bureta.
C. pakuły.
D. włóczka.

Zadanie 3.

Z włókien alpaki produkuje się przędzę

A. bawełnianą.
B. jedwabną.
C. wełnianą.
D. lnianą.

Zadanie 4.

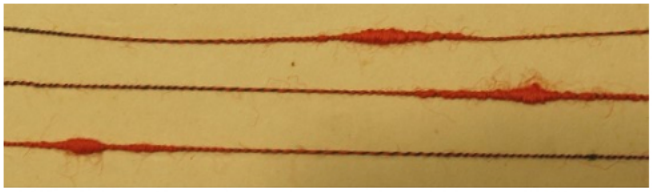

Jakiego rodzaju nitki przedstawiono na rysunku?

A. Wielokrotne.
B. Pojedyncze.
C. Fantazyjne.
D. Rdzeniowe.

Zadanie 5.

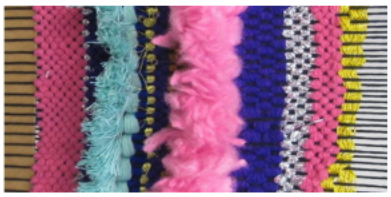

Na rysunku przedstawiono fragment wyrobu

A. haftowanego.
B. pikowanego.
C. dzianego.
D. tkanego.

Zadanie 6.

Płaski wyrób włókienniczy powstały przez wyszywanie na kanwie różnych wzorów to

A. haft.
B. koronka.
C. włóknina.
D. przędzina.

Pobrano z arkusze24.pl

Zadanie 7.

Jak nazywa się haft wykonany w miejscu wyciętej tkaniny ściegiem dzierganym ze słupkami i pajączkami?

A. Łańcuszkowy.
B. Krzyżykowy.
C. Nakładany.
D. Ażurowy.

Zadanie 8.

Wyrób włókienniczy wykonany z użyciem węzłów smyrneńskich to

A. dzianina dekoracyjna.
B. tkanina dywanowa.
C. makrama.
D. krajka.

Zadanie 9.

Tkaniny przeznaczone na suknie wieczorowe wykonywane są z przędzy

A. jedwabnej.
B. polipropylenowej.
C. wełnianej zgrzebnej.
D. bawełnianej zgrzebnej.

Zadanie 10.

Który parametr tkaniny można wyznaczyć, znając długość nitki wyprostowanej i jej pozorną długość w tkaninie?

A. Masę powierzchniową.
B. Masę liniową.
C. Wrobienie.
D. Grubość.

Zadanie 11.

Której nitki używa się do haftowania sztandarów?

A. Technicznej.
B. Tapicerskiej.
C. Obuwniczej.
D. Zdobniczej.

Zadanie 12.

Której przędzy należy użyć do wykonania tkaniny do produkcji parasoli?

A. Poliestrowej.
B. Bawełnianej.
C. Konopnej.
D. Wełnianej.

Pobrano z arkusze24.pl

Zadanie 13.

Które parametry **nie charakteryzują** splotu tkaniny?

A. Przegięcie osnowowe i wątkowe (p_o i p_w).
B. Raport osnowowy i wątkowy (R_o i R_w).
C. Skok osnowowy i wątkowy (s_o i s_w).
D. Titr tex osnowy i wątku (Tt_o i Tt_w).

Zadanie 14.

Który parametr tkaniny określa zapis $220 g/m^2$?

A. Masę liniową.
B. Rodzaj splotu.
C. Wrobienie osnowy.
D. Masę powierzchniową.

Zadanie 15.

Który splot stosuje się do wykonania tkaniny typu barchan?

A. Skośny.
B. Atłasowy.
C. Satynowy.
D. Panamowy.

Zadanie 16.

Tkanina o wyróżniku $\frac{1}{1}(00100)$ wykonana jest splotem

A. rypsowym.
B. krepowym.
C. skośnym cieniowanym.
D. wielorządkowym przesuniętym.

Zadanie 17.

Którego ściegu należy użyć, aby uzyskać na wyrobie efekt cętek czy kropek?

A. Atłaskowego.
B. Torsadowego.
C. Paprotkowego.
D. Naprzemiennego.

Zadanie 18.

Do wykonania obrusa zdobionego haftem należy użyć

A. nici szwalniczych i dzianiny bawełnianej.
B. nici szwalniczych i tkaniny bawełnianej.
C. muliny i dzianiny lnianej.
D. muliny i tkaniny lnianej.

Pobrano z arkusze24.pl

Zadanie 19.

Tkaninę przeznaczoną do produkcji odzieży letniej produkuje się z przędzy

A. lnianej.
B. wełnianej.
C. poliestrowej.
D. poliakrylonitrylowej.

Zadanie 20.

Aby wykonać pasiak łowicki, na osnowę i wątek należy użyć przędzy

A. lnianej i wełnianej.
B. lnianej i jedwabnej.
C. bawełnianej i wiskozowej.
D. bawełnianej i poliamidowej.

Zadanie 21.

Tkaniny termoizolacyjne powinny być wykonane z przędzy

A. lnianej.
B. szklanej.
C. bawełnianej.
D. poliestrowej.

Zadanie 22.

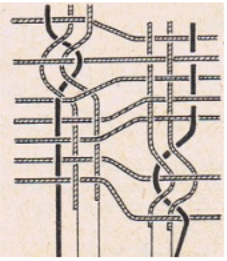

Fragment wyrobu, który przedstawiono na rysunku, wykonano techniką wytwarzania

A. dzianiny.
B. koronki.
C. tkaniny.
D. haftu.

Zadanie 23.

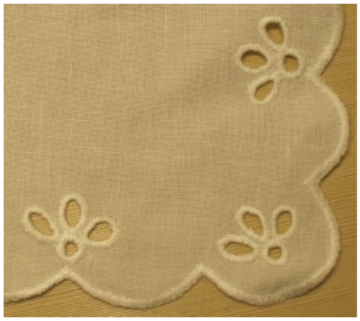

Przedstawiony na rysunku fragment serwety ozdobiony jest techniką

A. dziania.
B. haftowania.
C. druku wałowego.
D. malowania ręcznego.

Pobrano z arkusze24.pl

Zadanie 24.

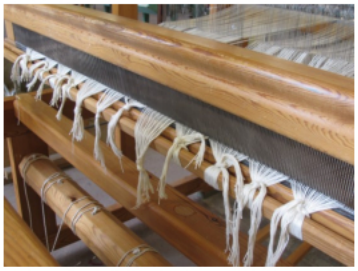

Którego narzędzia używał tkacz, przygotowując do tkania krosno przedstawione na rysunku?

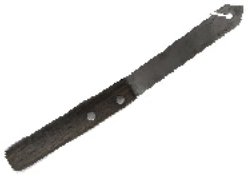

A.

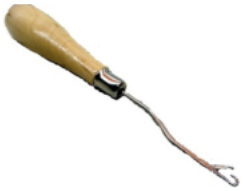

B.

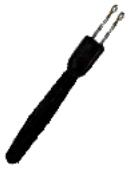

C.

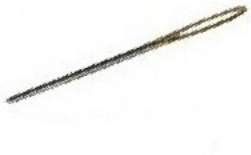

D.

Zadanie 25.

Przygotowując krosno z maszyną nicielnicową do tkania nowego splotu, należy

A. wymienić graniak.
B. wymienić wzornicę.
C. zwiększyć napięcie nitek osnowy.
D. zmniejszyć napięcie nitek osnowy.

Zadanie 26.

Do wykonania haftu używane są

A. igła i naparstek.
B. druty i nożyczki.
C. szydełko i klocki.
D. włóczka i szpilki.

Zadanie 27.

Tkając gobelin do dobijania wątku, używa się

A. bidła.
B. ubijaka.
C. podnóżka.
D. nicielnicy.

Zadanie 28.

Wskaż proces wykończeniowy, któremu należy poddać tkaninę wełnianą w celu jej spilśnienia.

A. Merceryzacja.
B. Dekatyzacja.
C. Pikowanie.
D. Folowanie.

Pobrano z arkusze24.pl

Zadanie 29.

Oblicz masę nitek osnowy w kilogramach, jeżeli liczba nitek osnowy m_o = 1 280, długość osnowy l_o = 100 mb, a masa liniowa przędzy = 100 tex.

A. 9 kg
B. 11 kg
C. 13 kg
D. 15 kg

Zadanie 30.

Płaski wyrób włókienniczy powstały na maszynie z igłami dwujęzyczkowymi to

A. filc igłowany.
B. dzianina dwulewa.
C. dzianina dwuprawa.
D. tkanina sztruksowa.

Zadanie 31.

Który płaski wyrób włókienniczy powstaje przez tworzenie oczek z wielu nitek?

A. Dzianina kolumienkowa.
B. Dzianina rządkowa.
C. Włóknina.
D. Przędzina.

Zadanie 32.

Wyrób włókienniczy powstający przez tworzenie rządków wzajemnie ze sobą połączonych oczek wykonuje się na

A. krośnie czółenkowym.
B. aparacie dziewiarskim.
C. maszynie osnowowej.
D. snowarce taśmowej.

Zadanie 33.

Aby przygotować dzianinę bawełnianą do druku, należy poddać ją procesowi

A. bielenia.
B. odklejania.
C. pikowania.
D. odziarniania.

Zadanie 34.

Na które wyroby przeznacza się dzianinę wykonaną z grubej przędzy wełnianej splotem perlistym?

A. Odzieżowe.
B. Bieliźniane.
C. Pościelowe.
D. Specjalne.

Pobrano z arkusze24.pl

Zadanie 35.

Której obróbce należy poddać dzianinę, aby uzyskać na jej powierzchni okrywę włókienną?

A. Drapaniu.
B. Opalaniu.
C. Barwieniu.
D. Rozcinaniu.

Zadanie 36.

Przed przystąpieniem do pracy nitkę służącą do wykonania frywolitek nawija się na

A. cewkę.
B. szpulkę.
C. czółenko.
D. tarczówkę.

Zadanie 37.

Na której maszynie wykonuje się dzianinę o splocie dwulewym?

A. Snowarce.
B. Osnowarce.
C. Saneczkowej dwułożyskowej.
D. Saneczkowej jednołożyskowej.

Zadanie 38.

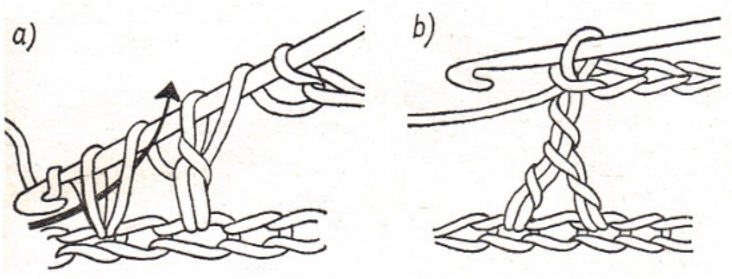

Tworzenie którego ściegu wykonywanego szydełkiem, przedstawiono na rysunkach?

A. Oczka ścisłego.
B. Łańcuszka podwójnego.
C. Słupka na dwóch nóżkach.
D. Półsłupka z narzuconą nitką.

Zadanie 39.

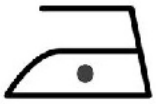

Jaką maksymalną temperaturę prasowania należy ustawić na żelazku, jeśli na wyrobie znajduje się symbol żelazka pokazany na rysunku?

A. 90°C
B. 110°C
C. 150°C
D. 200°C

Pobrano z arkusze24.pl

Zadanie 40.

Do oceny warunków klimatycznych w pomieszczeniu należy użyć

A. pompki wodnej i menzurki.
B. multimetru i penetrometru.
C. termometru i higrometru.
D. sonometru i luksomierza.